下の現象は光の反射・屈折・全反射のどれによるものでしょう？

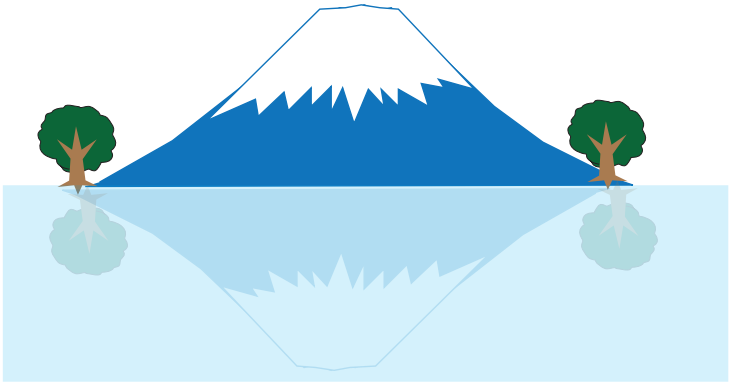

湖に映る富士山

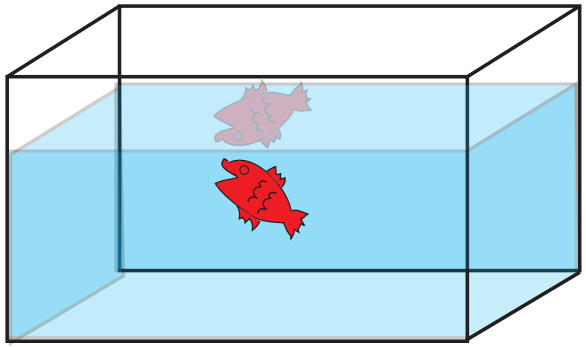

水面に映って見える魚

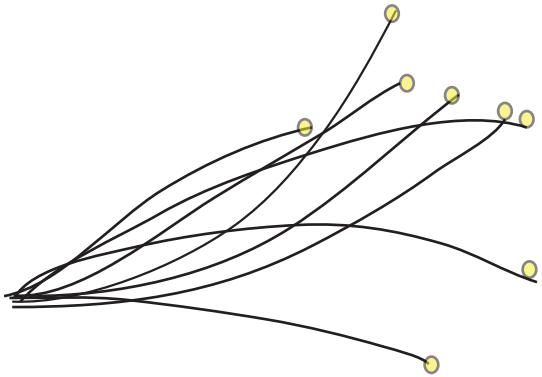

光ファイバー

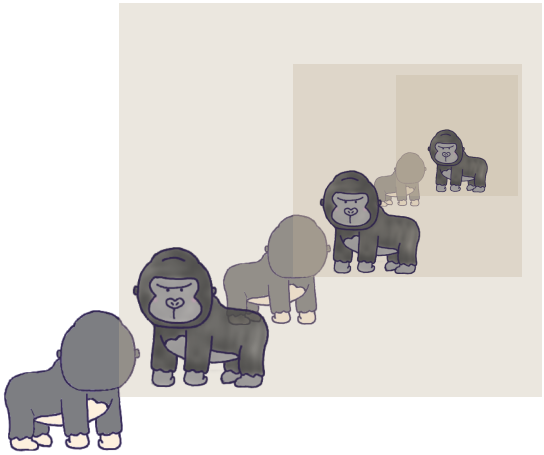

合わせ鏡に映る無限ゴリラ

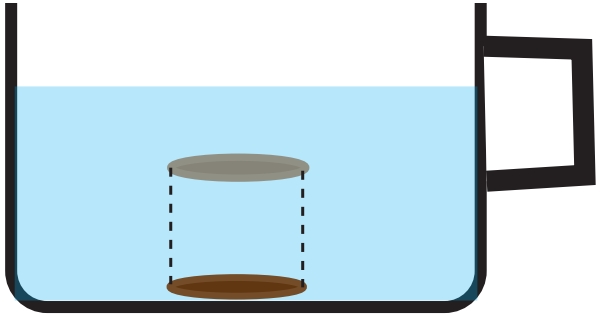

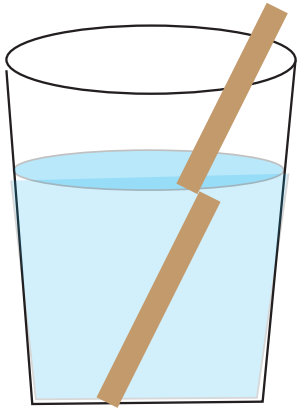

コップに水をいれると
浮かんで見える 10 円

水のはいったコップに
棒をいれるとずれて見える