下の現象は光の反射・屈折・全反射のどれによるものでしょう？

光の反射

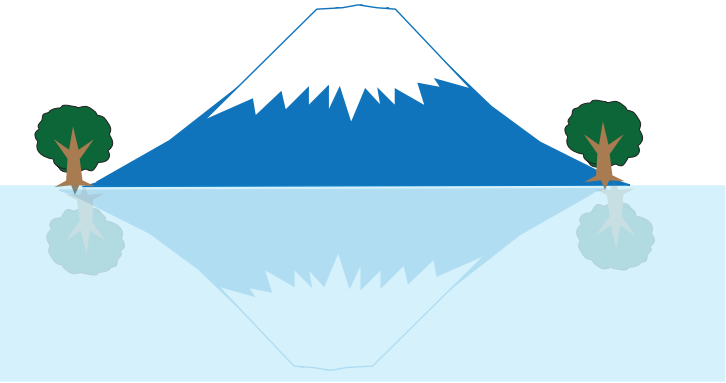

湖に映る富士山

全反射

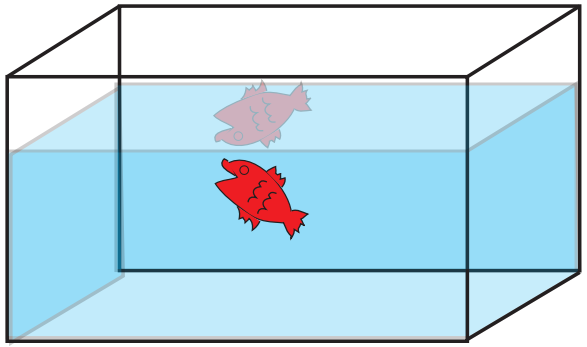

水面に映って見える魚

全反射

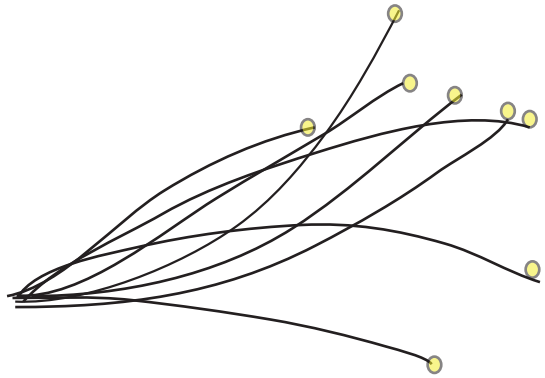

光ファイバー

光の反射

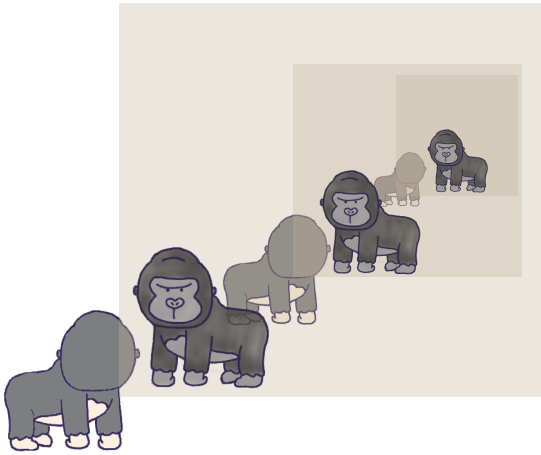

合わせ鏡に映る無限ゴリラ

光の屈折

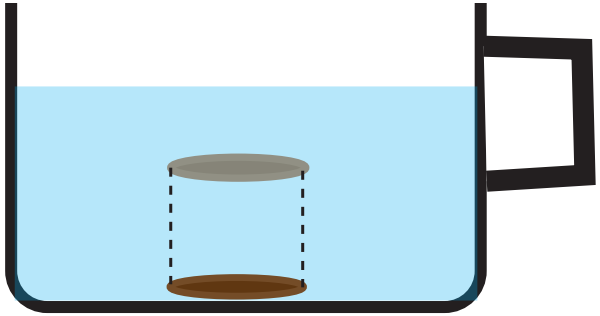

コップに水をいれると
浮かんで見える 10 円

光の屈折

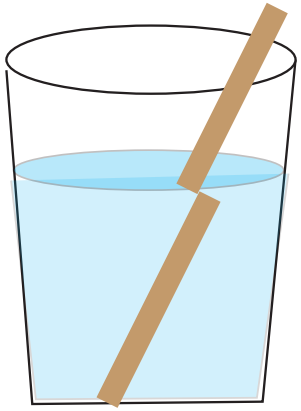

水のはいったコップに
棒をいれるとずれて見える