解答

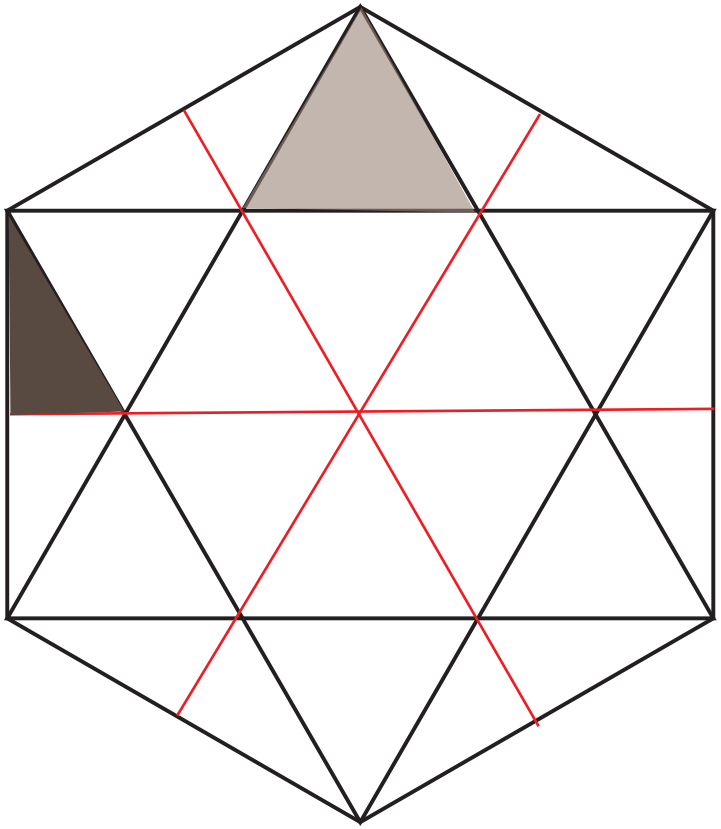

図のように補助線を引くと 12 個の ▲ と

12 個の ◣ にわけることができます。◣ は 2 つで ▲ になるので

正六角形の中には 18 個の ▲ と同じ面積になるので 1 つ分は

48÷18 となり 6 つ分なので ×6 をして答えは 16 となります。