都道府県の形クイズ　北陸・中部編

どこの都道府県の形かわかるかな？

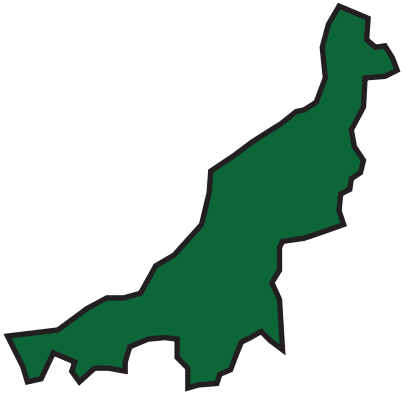

新潟県

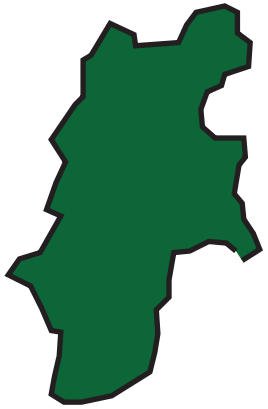

長野県

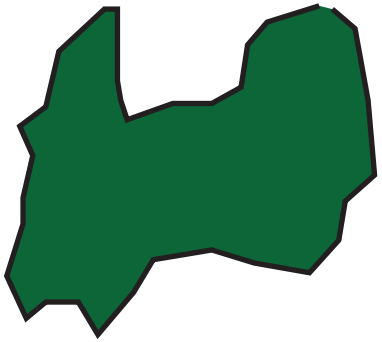

富山県

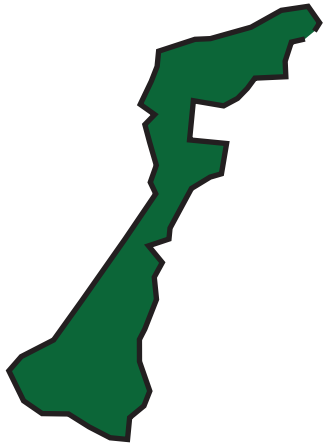

石川県

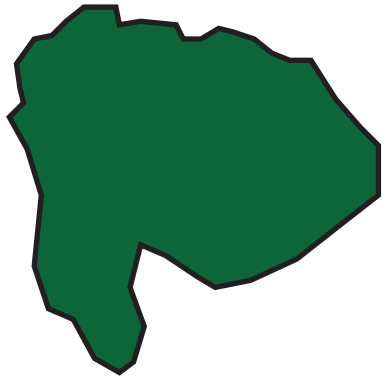

山梨県

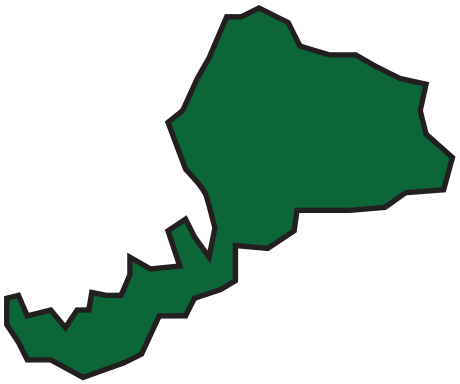

福井県

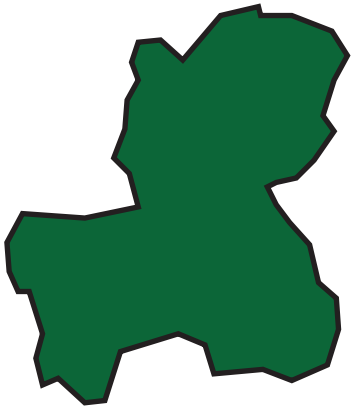

岐阜県

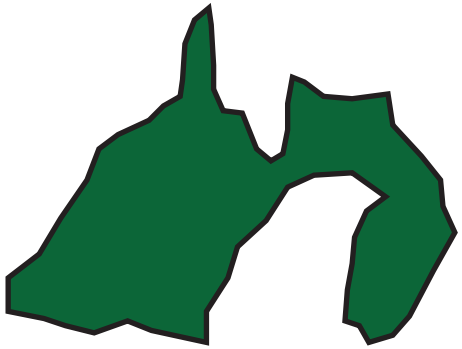

静岡県

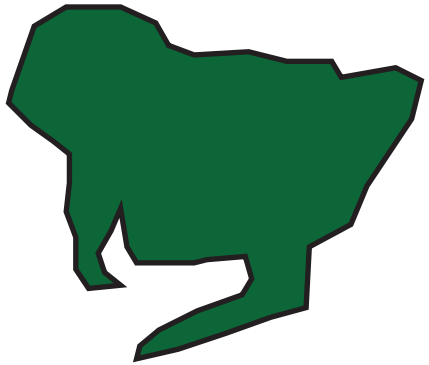

愛知県